小１
さんすう

ちがいはいくつ３

月　　日　なまえ

①

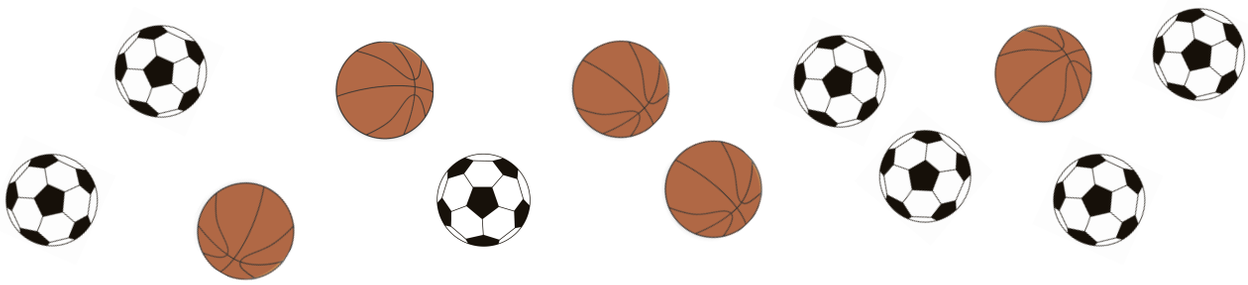

バスケットボールと　サッカーボールの　かずの　ちがいは　いくつですか。

しき

こたえ　　こ

②

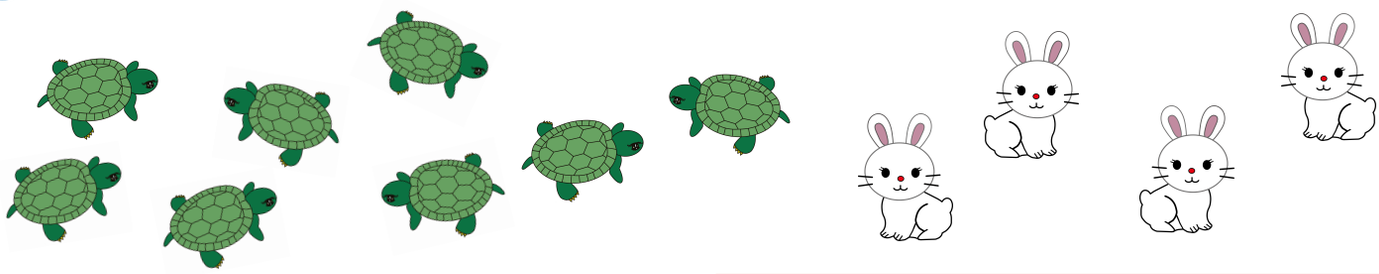

かめは　うさぎより　なんびき　おおいですか。

しき

こたえ　　ひき

③ 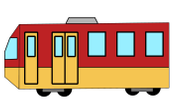 が９だい、 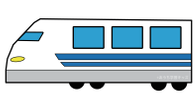 が５だい　あります。

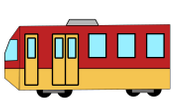 と 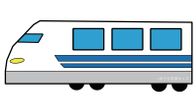 の　かずの　ちがいは　いくつですか。

しき

こたえ　　だい

このプリントは「おうち学習キッズ」で無料ダウンロードできます。
© おうち学習キッズ
https://ouchigakushu.com/