小１
さんすう

あわせていくつ４

月　　日　なまえ

①

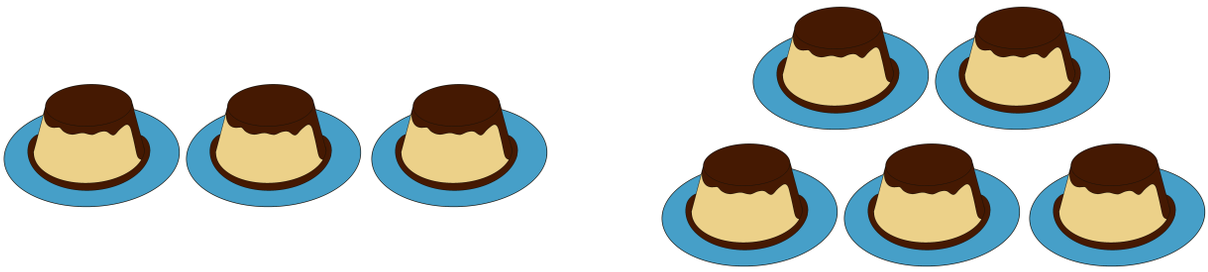

プリンは　あわせて　いくつ？

しき　3 ＋（たす）5 ＝（は）8

②

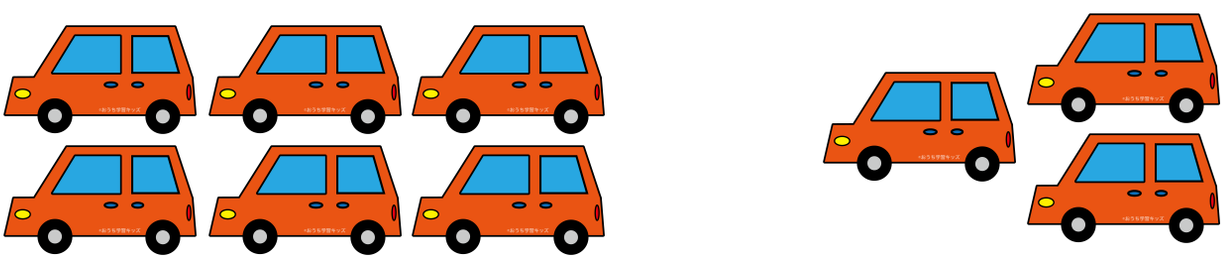

くるまは　あわせて　いくつ？

しき　6 ＋（たす）3 ＝（は）9

③

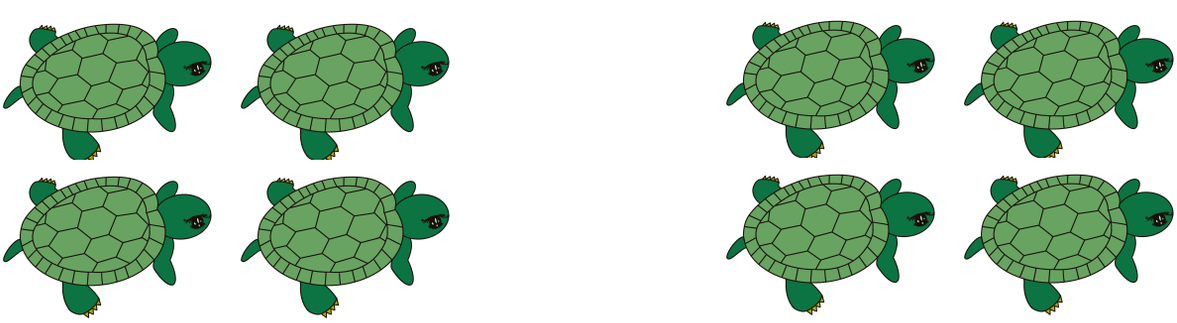

かめは　あわせて　いくつ？

しき　4 ＋（たす）4 ＝（は）8

このプリントは「おうち学習キッズ」で無料ダウンロードできます。
© おうち学習キッズ
https://ouchigakushu.com/